COMPLETE A 5

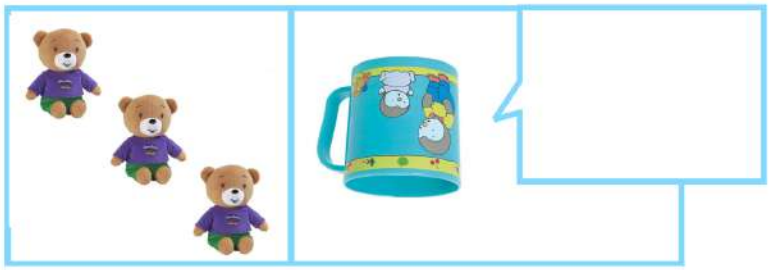

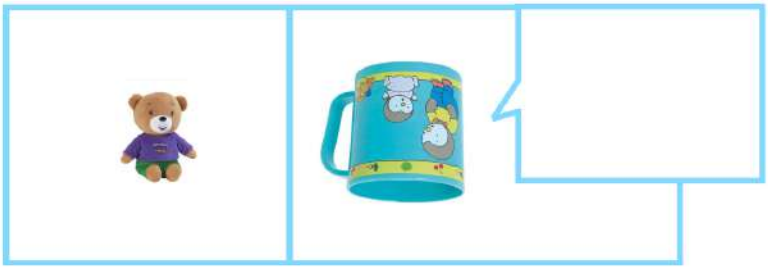

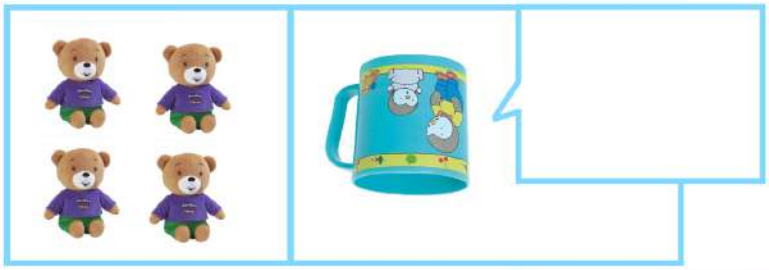

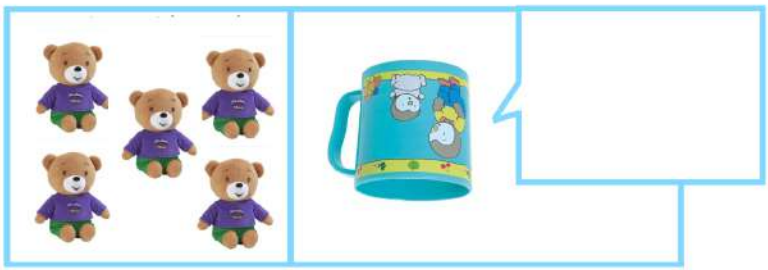

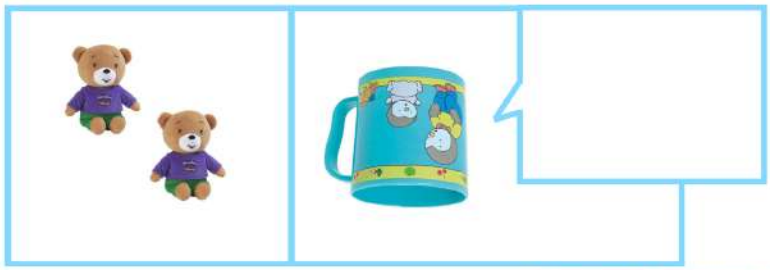

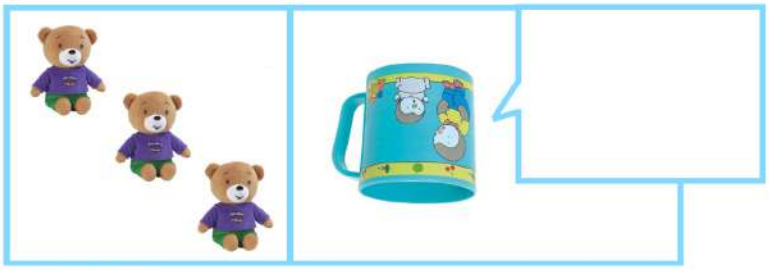

https://unemaitressemalgremoi.weebly.com/

Place au bon endroit

	A	B	C	D	E
1					
2					
3					
4					

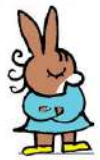
A/4

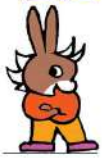
B/3

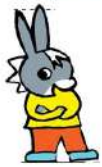
C/1

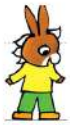
D/2

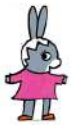
A/1

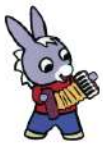
D/4

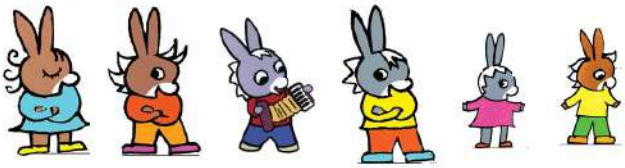

https://unemaitressemalgremoi.weebly.com/

Qui va avec qui ?

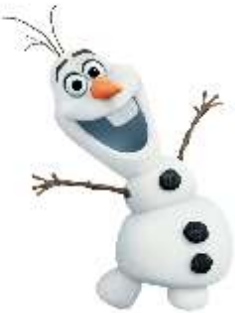

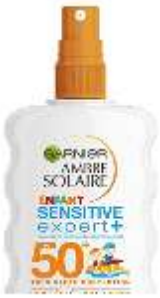

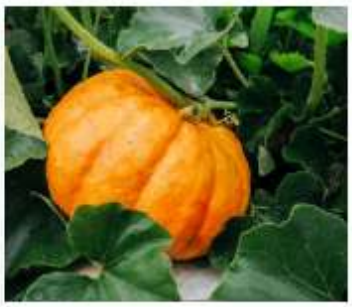

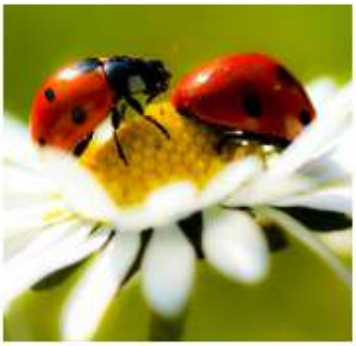

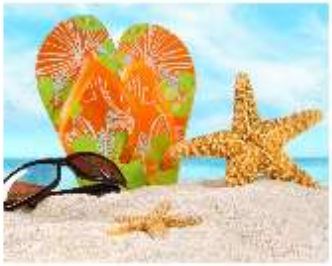

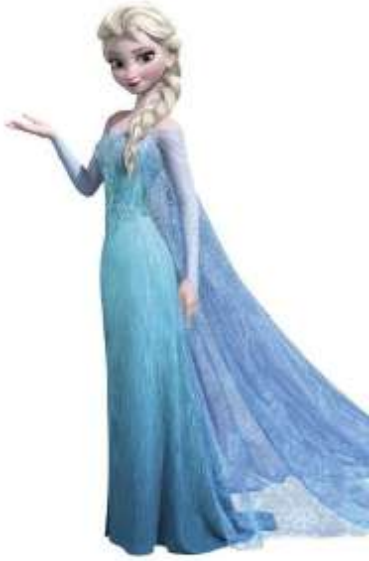

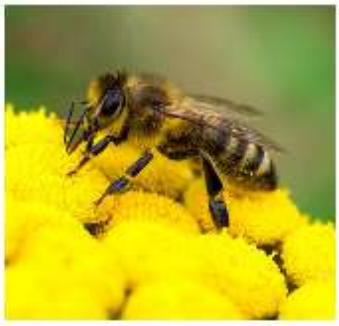

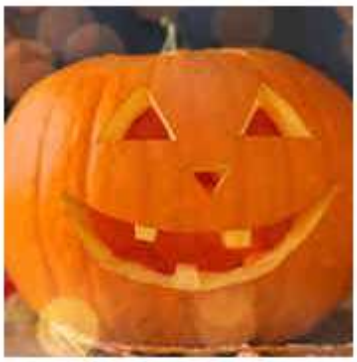

https://unemaitressemalgremoi.weebly.com/

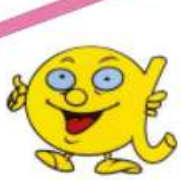

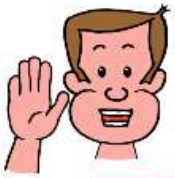

A a a

J'entends ou pas son A

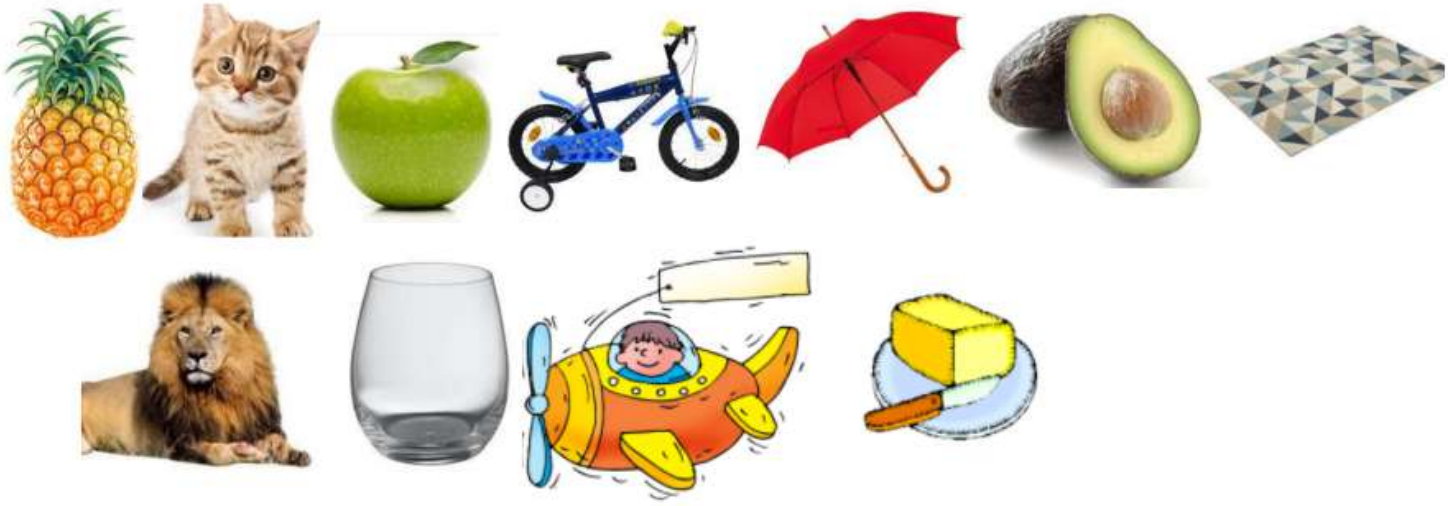

Trace le chemin qui conduit chaque animal à sa nourriture.

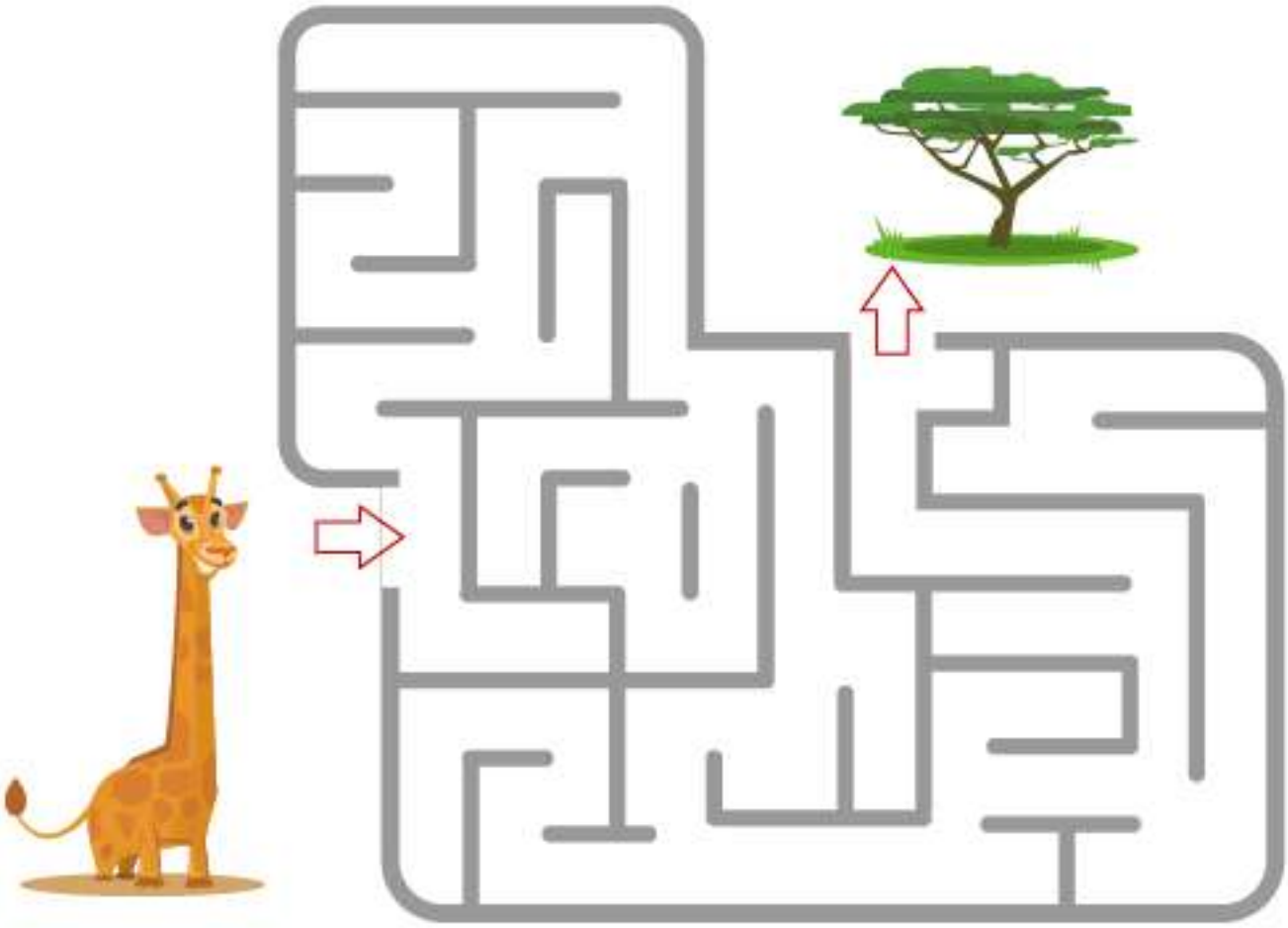

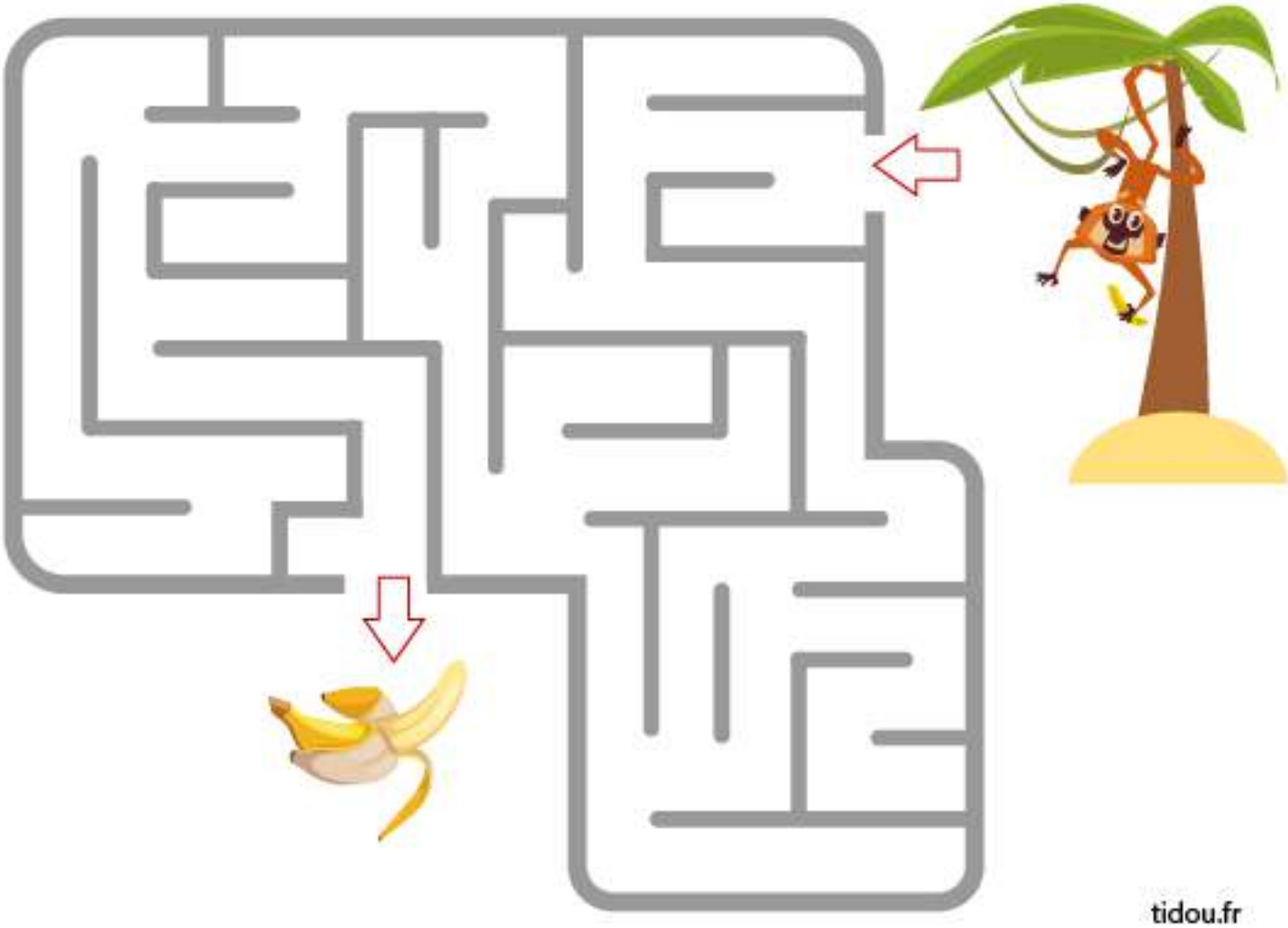

miel

café

lait

5

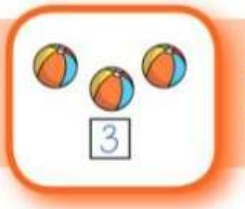

Compte les différents ensembles puis écris le chiffre correspondant.

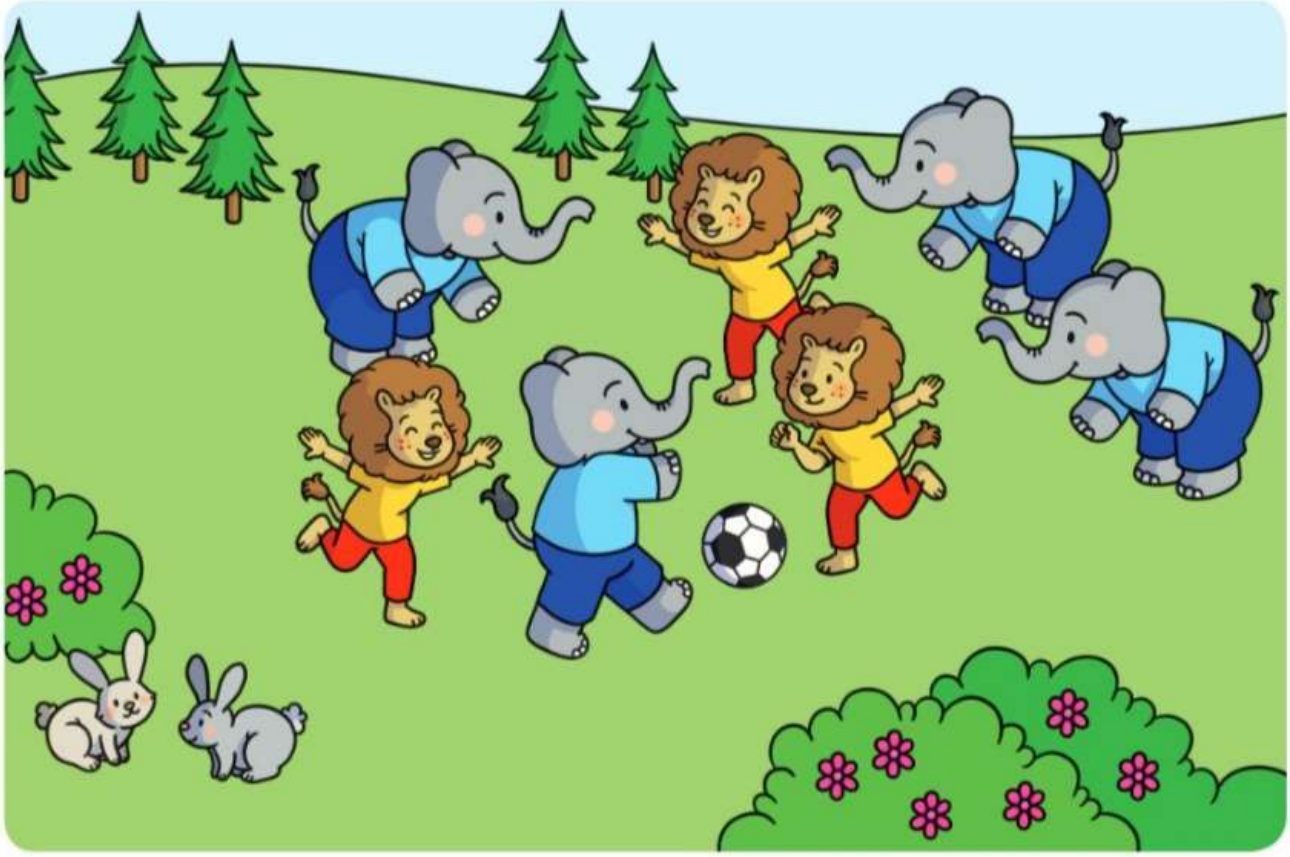

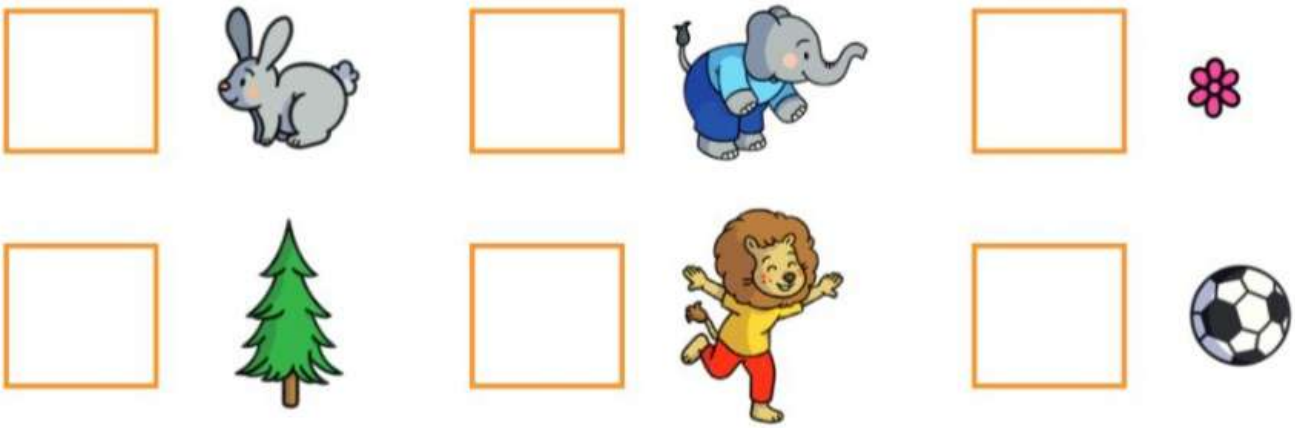

© La Librairie des Écoles. Toutes reproductions et vidéoprojections sont interdites.

9782369404194_INT_.indb 25 21/01/2020 07:53

localiser une syllabe NA

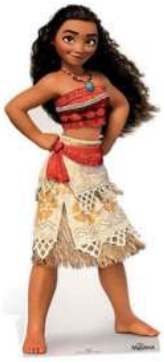

unemaitressemalgremoi.blogspot.com

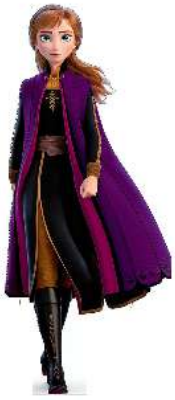

unemaitressemalgremoi.blogspot.com

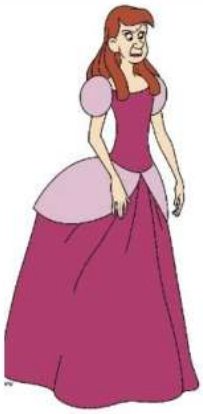

localiser une syllabe NA

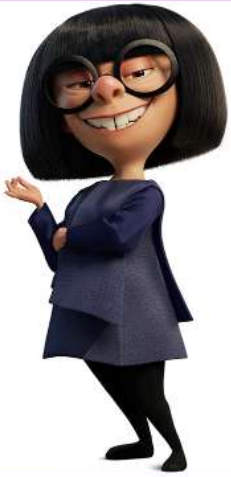

unemaitressemalgremoi.blogspot.com

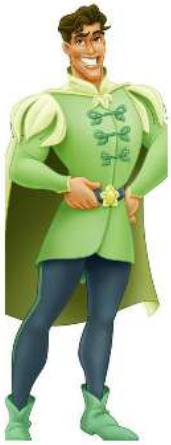

unemaitressemalgremoi.blogspot.com

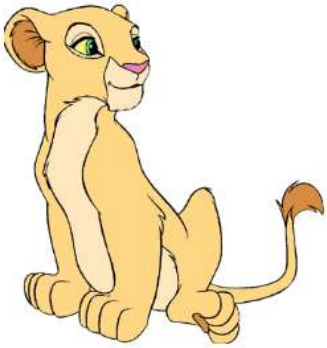

Vaiana / Anna / Anastasie / Edna / Naveen / Nala

Jour 1 • Les ponts vers le haut

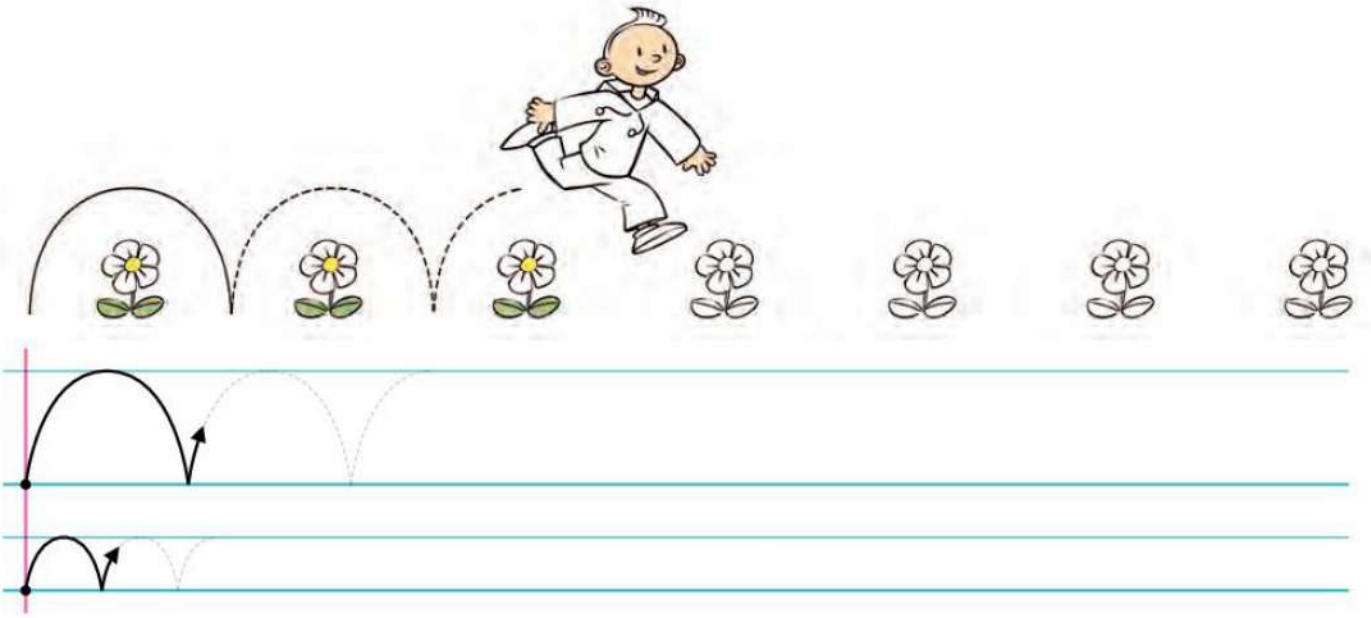

Le petit garçon saute par-dessus les fleurs.

Jour 2 • Les ponts vers le bas

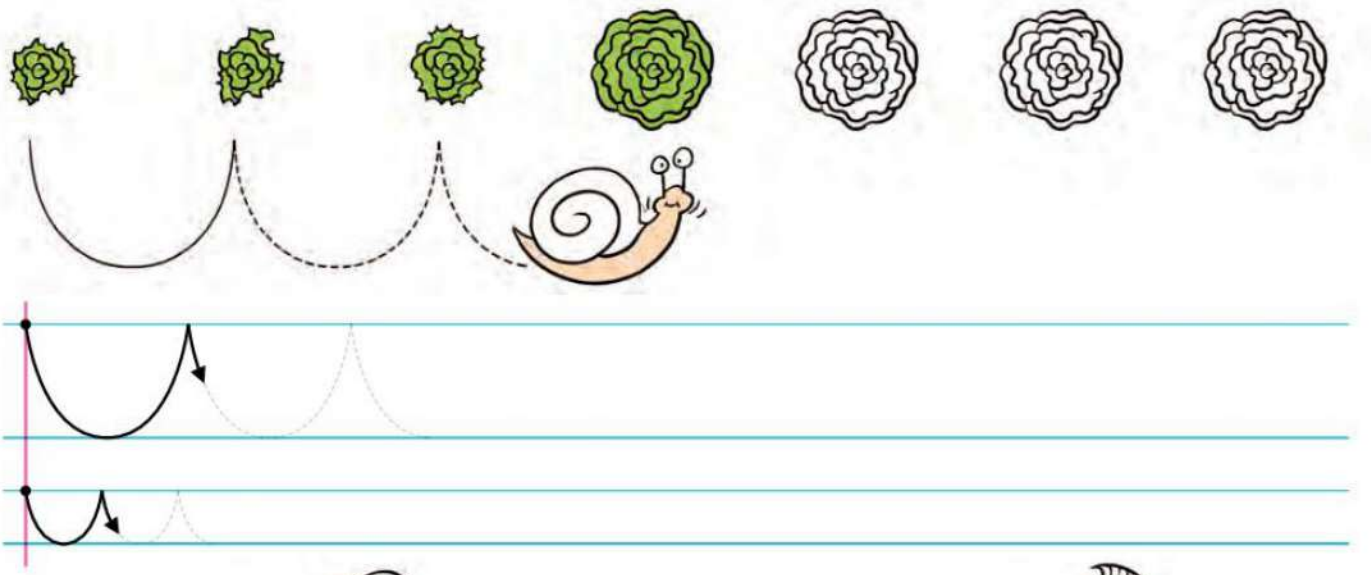

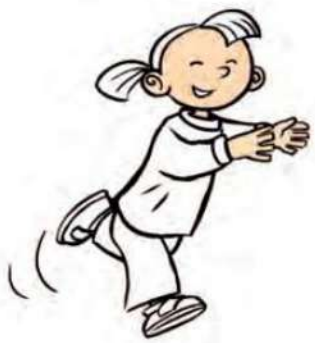

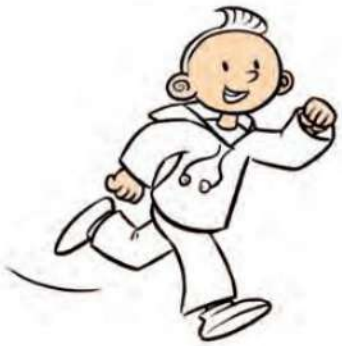

L'escargot mange les salades.

© La Librairie des Écoles, reproduction et vidéoprojection interdites.

Réécris le mot et
Compte les syllabes

unemaitressemalgremoi.blogspot.com

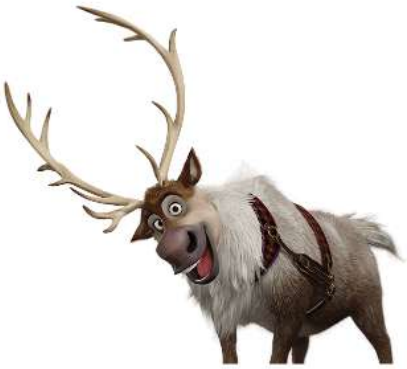

SVEN	

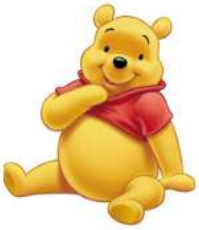

WINNIE	

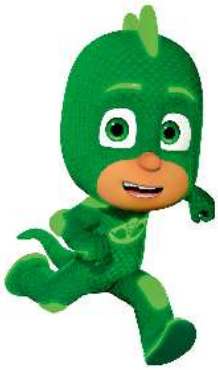

GLUGLU	

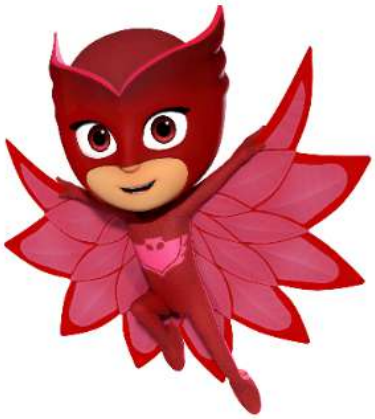

BIBOU	

unemaitressemalgremoi.blogspot.com

3

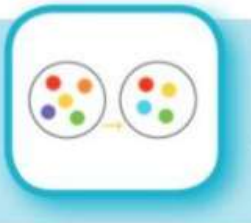

Dessine un rond de moins que sur les palettes des enfants puis écris les nombres.

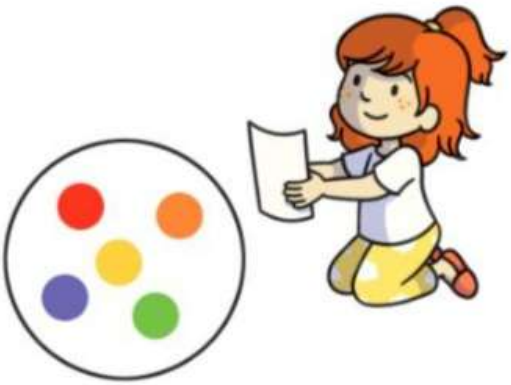

5

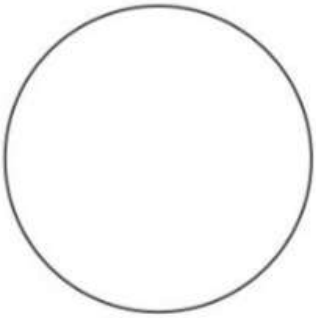

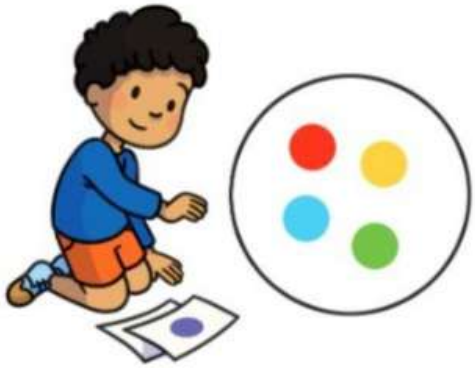

4

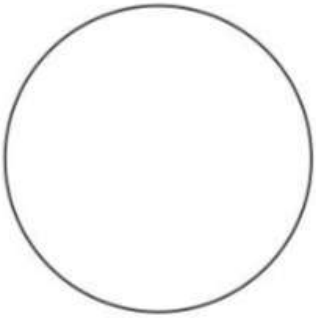

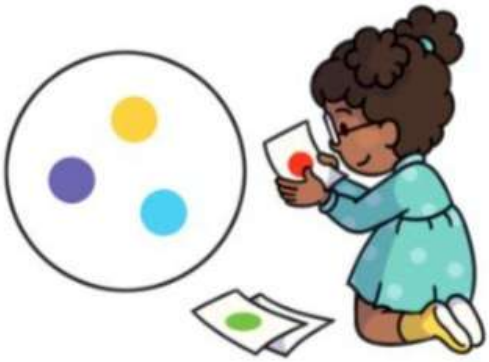

3

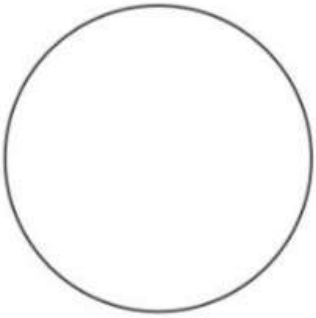

© La Librairie des Écoles. Toutes reproductions et vidéoprojections sont interdites.

9782369404194_INT_.indb 84 21/01/2020 07:54

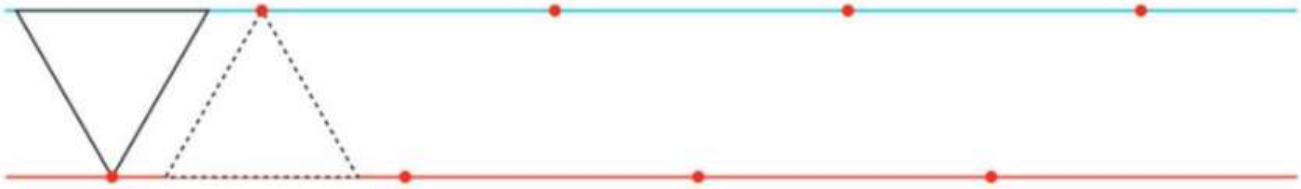

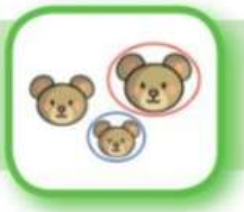

Sur chaque ligne, entoure le plus grand en rouge et le plus petit en bleu.

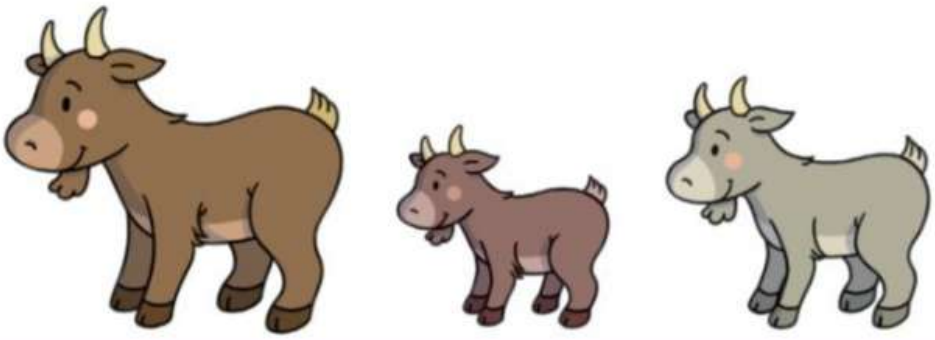

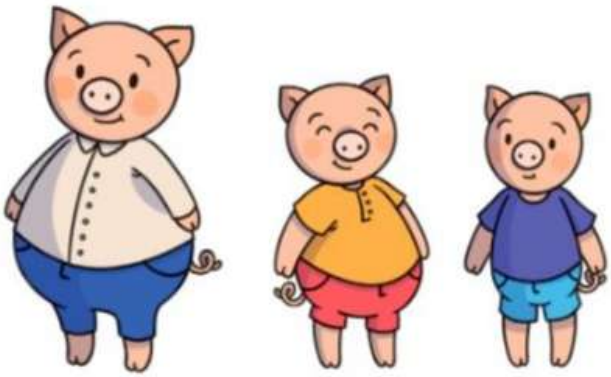

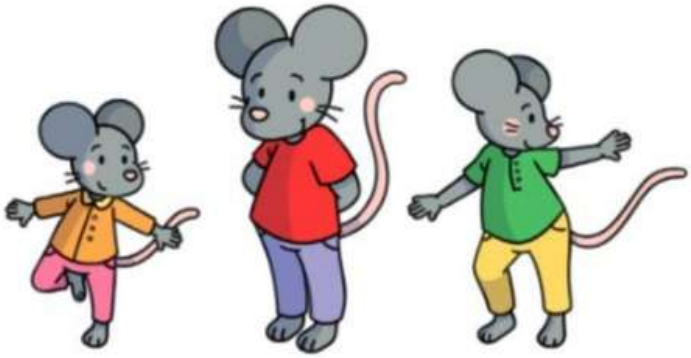

Unité 4 • La longueur, la masse et le volume

Séance 66 • Comparer des éléments de différentes tailles en utilisant des phrases comme : « Le cochon le plus petit est celui qui a un tee-shirt orange. » Entourer chaque réponse de la bonne couleur.

© La Librairie des Écoles. Toutes reproductions et vidéoprojections sont interdites.

9782369404194_INT_.indb 71 21/01/2020 07:54

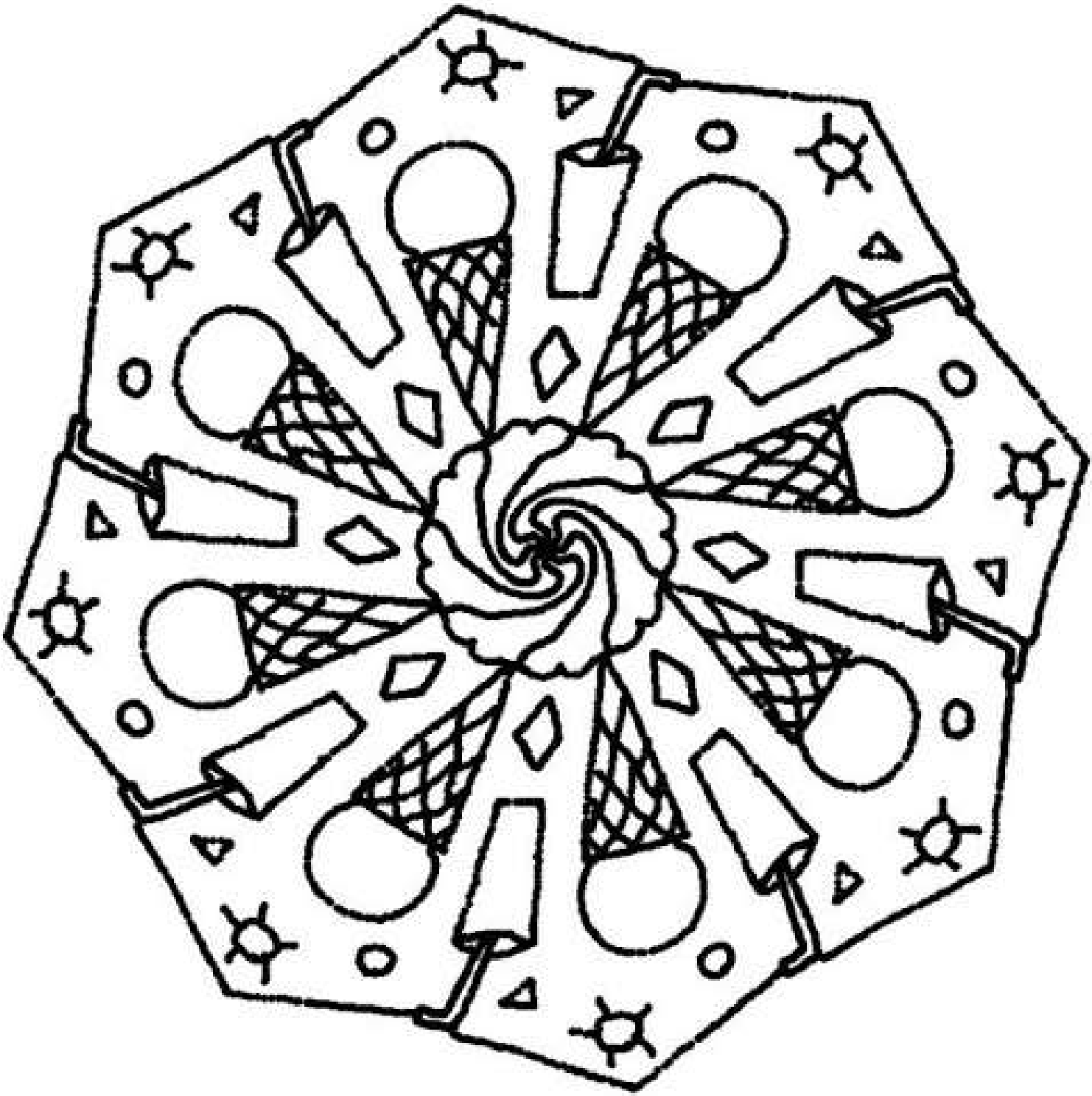

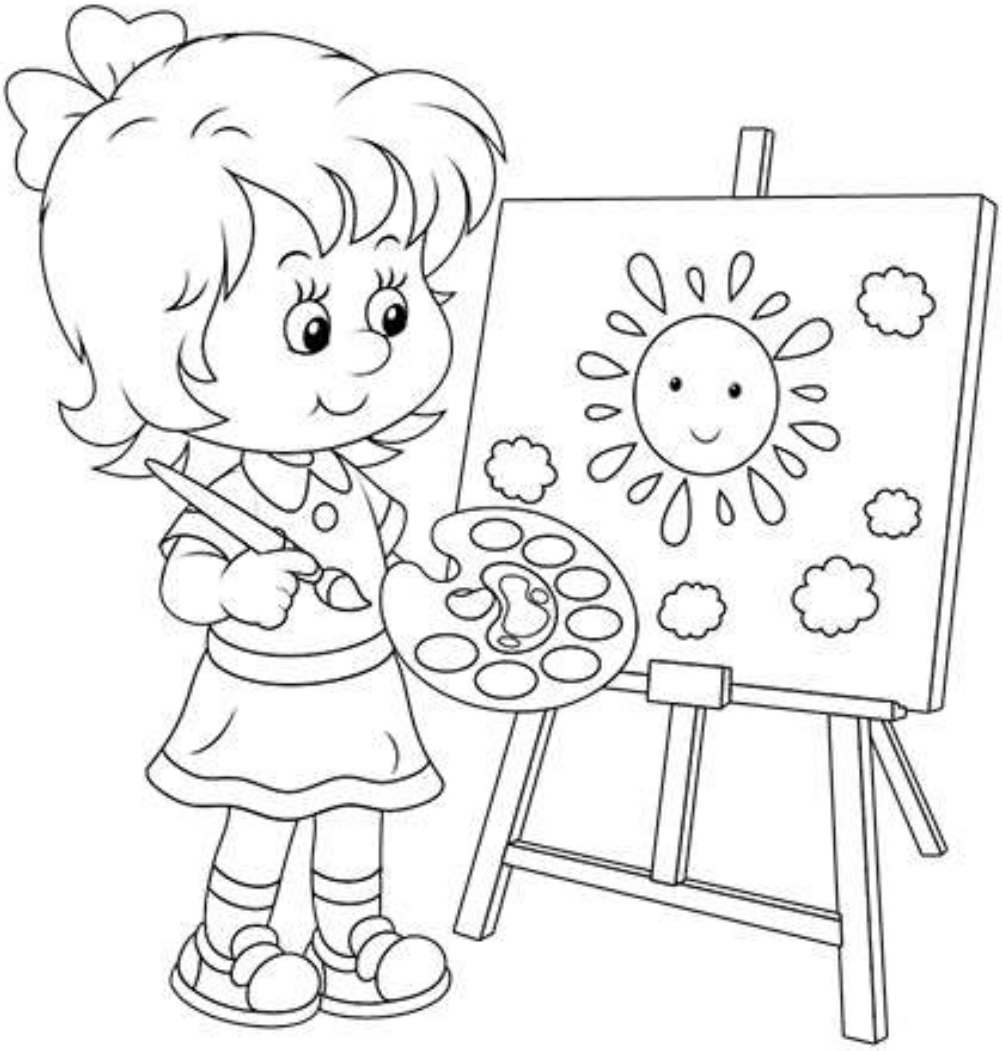

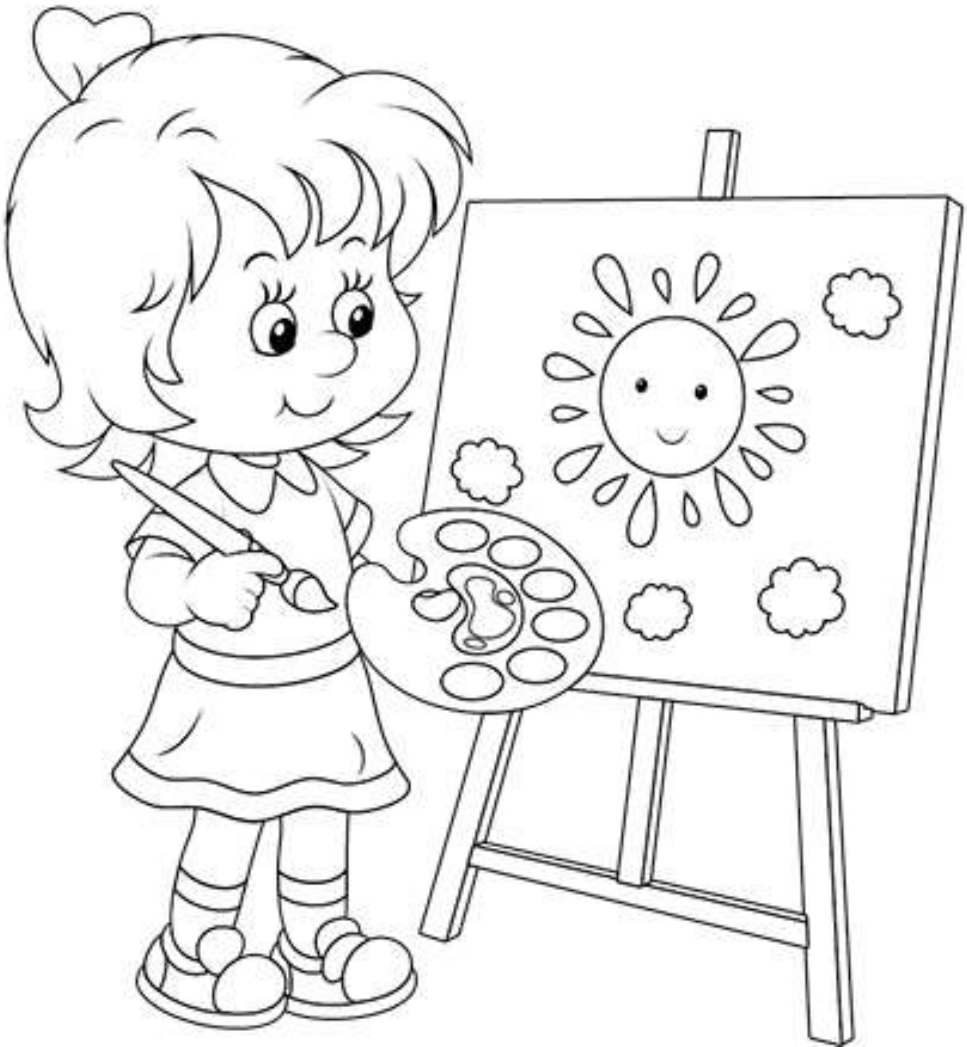

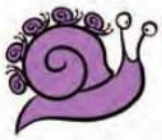

Compare ces deux dessins et trouve les 7 éléments qui manquent dans celui du bas.
Dessine-les à la bonne place.

Jour 5 • Le chaudron de la sorcière

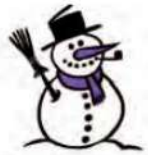

Je décore le chaudron de la sorcière en respectant les modèles.

© La Librairie des Écoles, reproduction et vidéoprojection interdites.

Jour 5 • La poupée

Je décore la poupée en utilisant des feutres fins.

© La Librairie des Écoles, reproduction et vidéoprojection interdites.